Färglägg multiplikationer

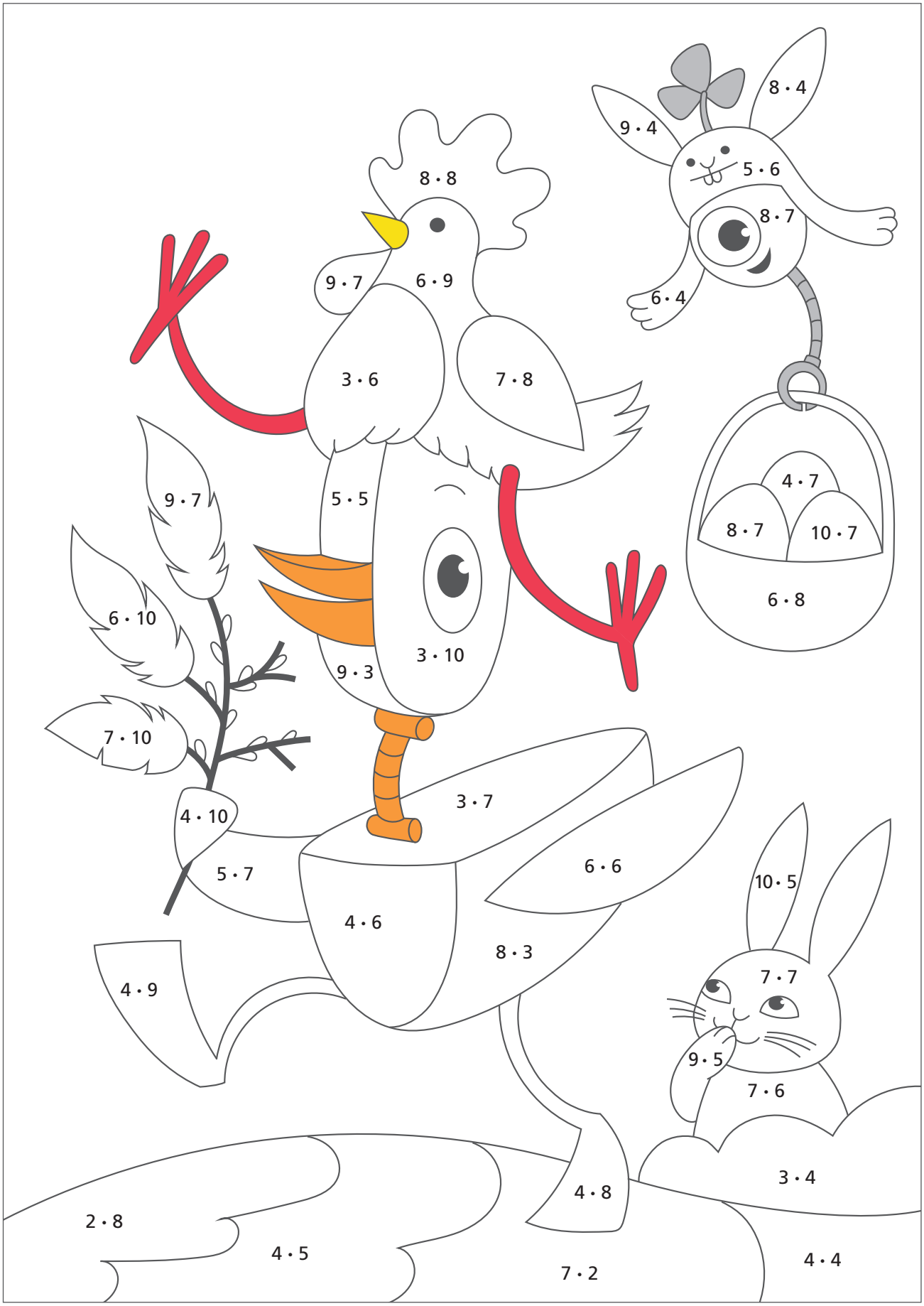

- Räkna.
- Färglägg med rätt färger.

10–20 | 21–30 | 31–40 | 41–50 | 51–60 | 61–70

Snilleblixt

Facit:
Färglägg multiplikationer

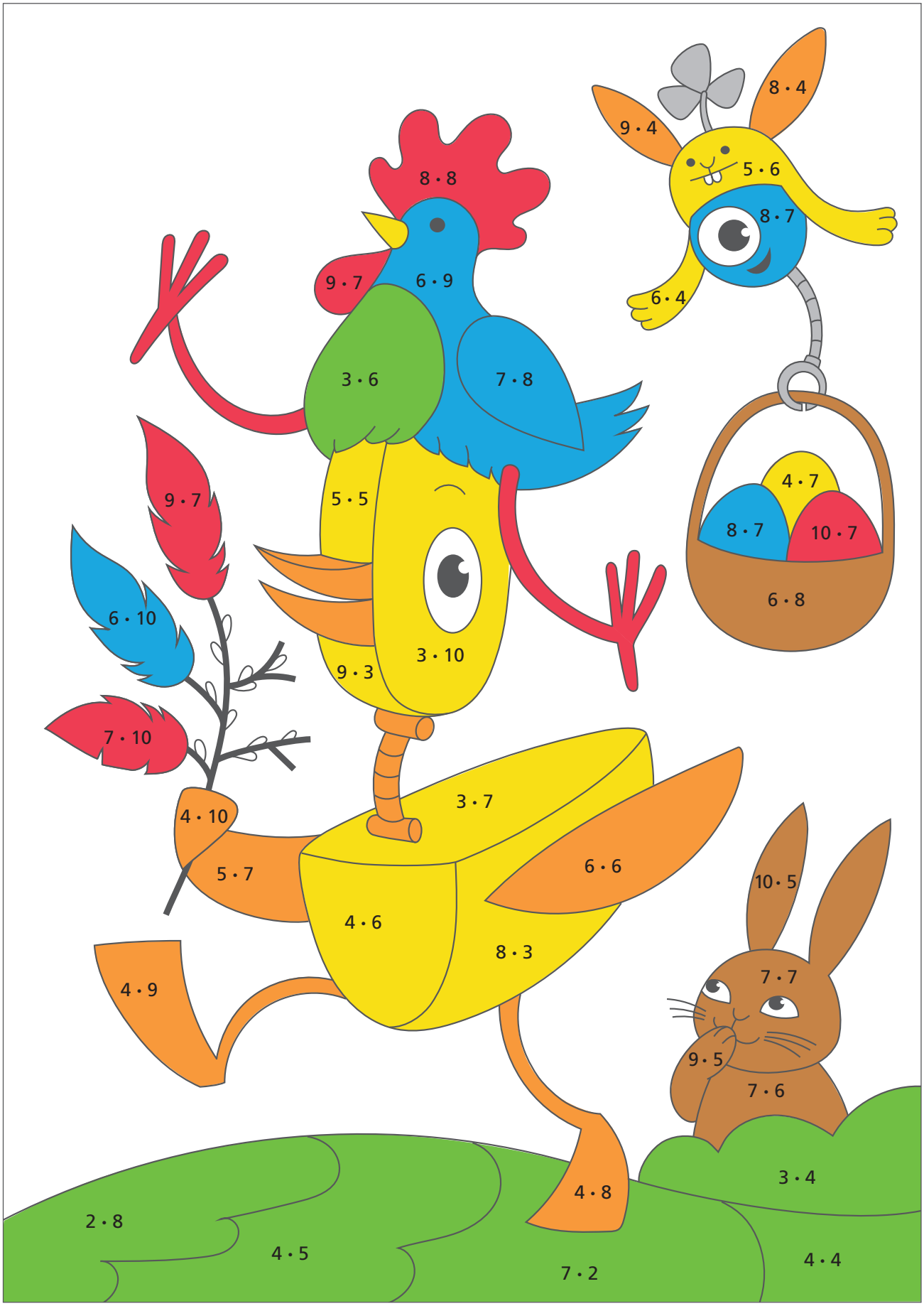

Snilleblixt

Triangelmagi

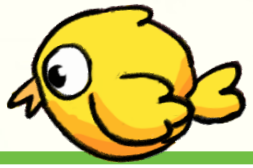

1 Fyll i triangeln.

- Skriv talet 1 i alla hexagoner, sexhörningar, längst till vänster och höger.
- Fyll i resten av talen uppifrån och ner så att talet på varje ny rad är summan av de två talen ovanför.

2 Skriv summan av talen på de vågräta raderna på linjerna.

Lista ut vad som skulle vara summan av talen på den elfte raden. Skriv summan i rutan under triangeln.

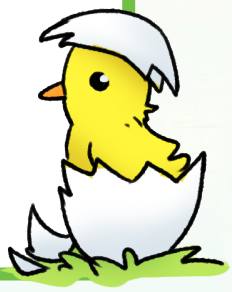

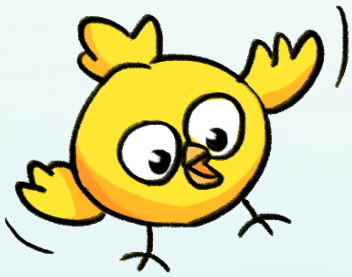

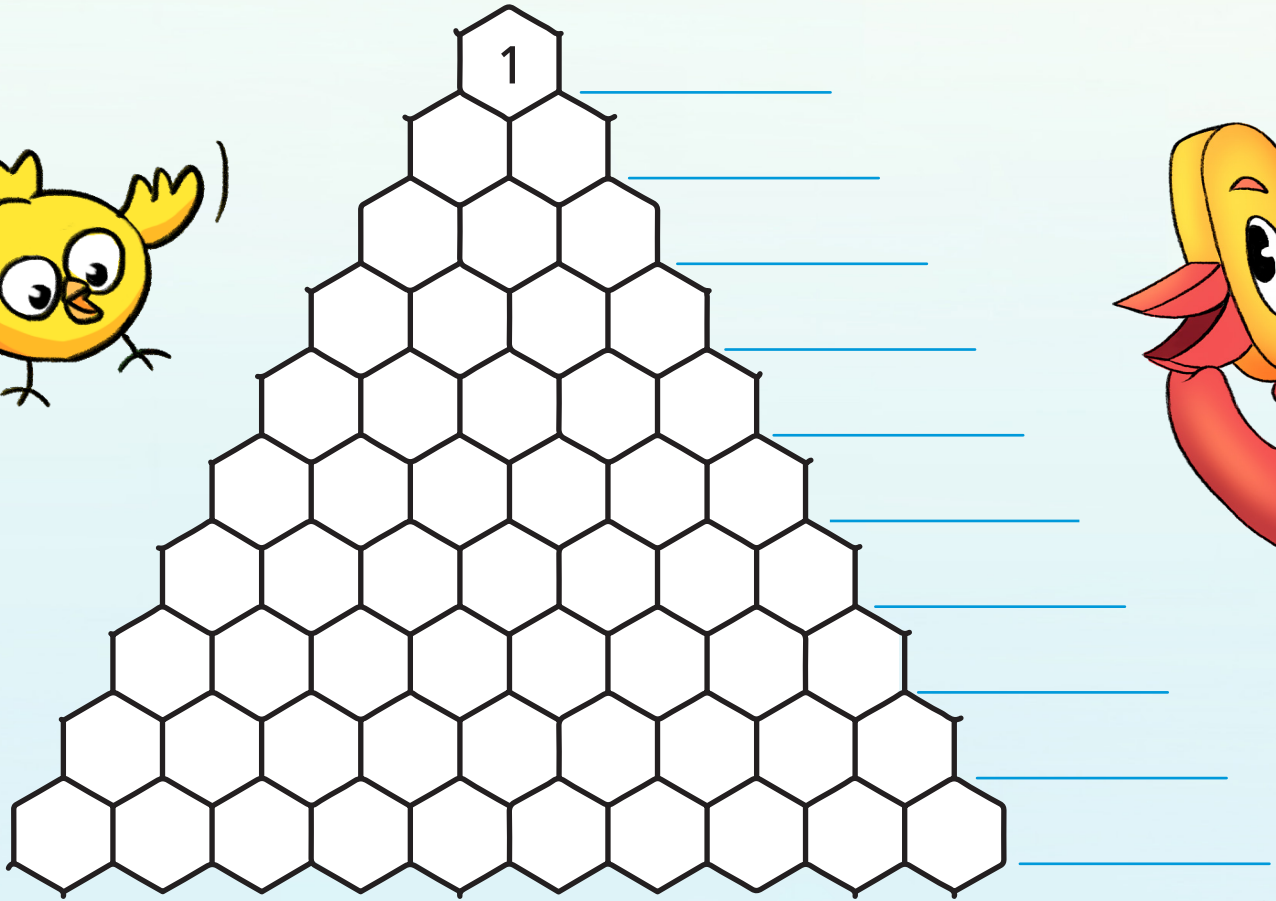

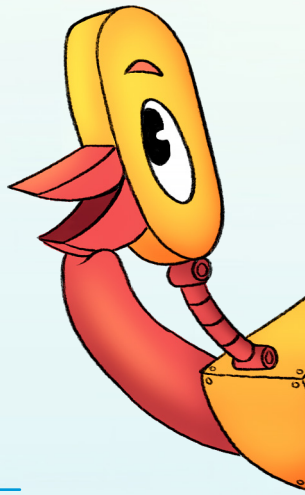

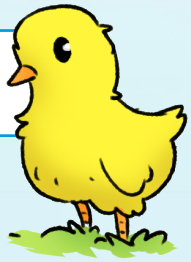

3 Färglägg hexagonerna.

Jämnt tal. Udda tal.

Summan av talen på den elfte raden:

Snilleblixt

Triangelmagi, facit

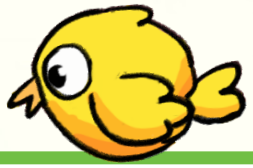

1 Fyll i triangeln.

- Skriv talet 1 i alla hexagoner, sexhörningar, längst till vänster och höger.
- Fyll i resten av talen uppifrån och ner så att talet på varje ny rad är summan av de två talen ovanför.

2 Skriv summan av talen på de vågräta raderna på linjerna.

Lista ut vad som skulle vara summan av talen på den elfte raden. Skriv summan i rutan under triangeln.

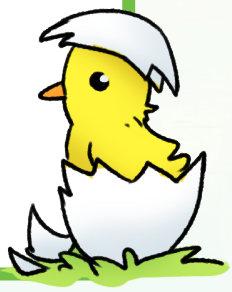

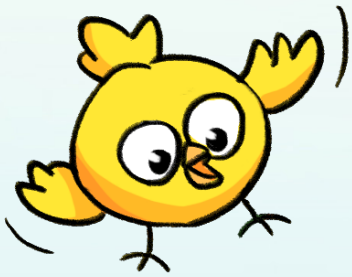

3 Färglägg hexagonerna.

Jämnt tal. Udda tal.

1	1
1 1	2
1 2 1	4
1 3 3 1	8
1 4 6 4 1	16
1 5 10 10 5 1	32
1 6 15 20 15 6 1	64
1 7 21 35 35 21 7 1	128
1 8 28 56 70 56 28 8 1	256
1 9 36 84 126 126 84 36 9 1	512

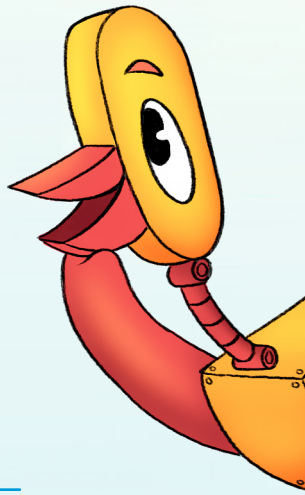

Summan av talen på den elfte raden: 1024

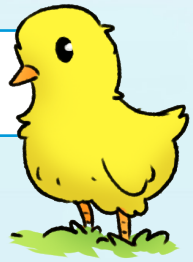

Snilleblixt